Ejercicios variados
Primer Ingreso

Menor a Mayor de catorce en catorce

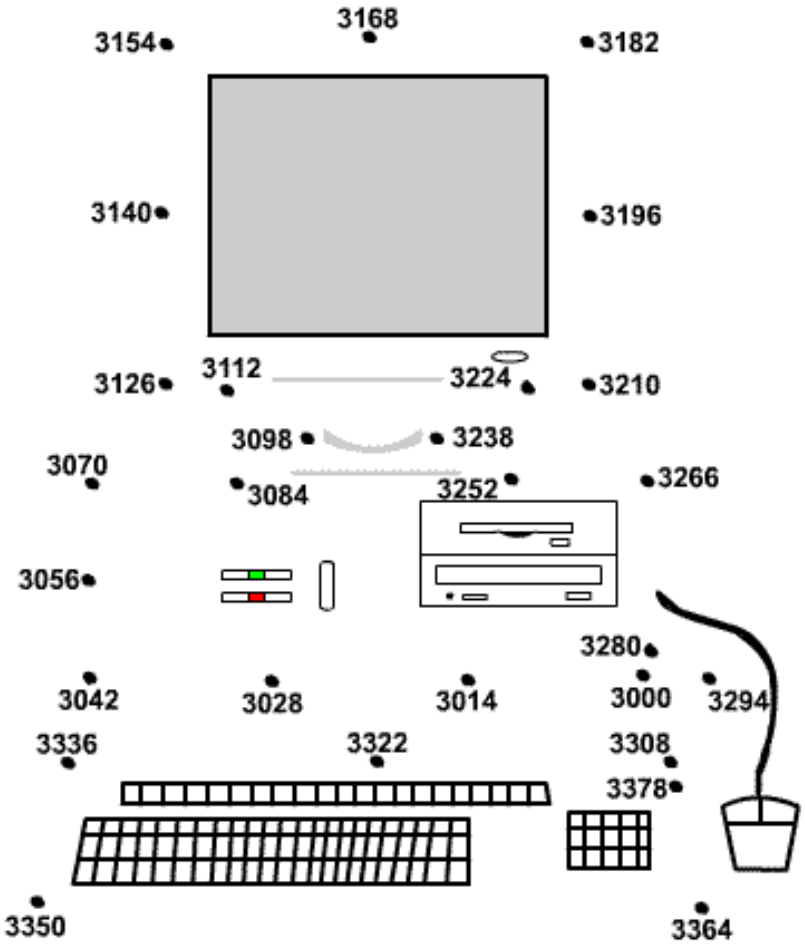

Une con líneas los números del menor al mayor, van creciendo de 14 en 14.

¿Qué animal es?

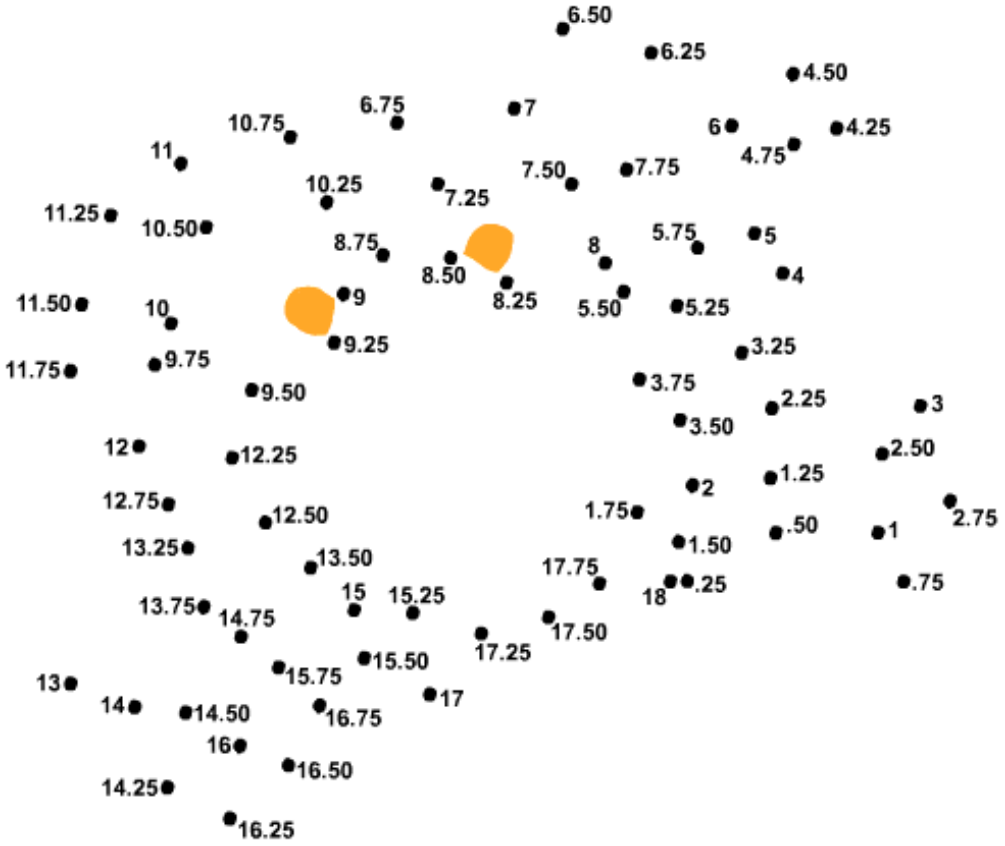

Une con líneas los números del menor al mayor. Empieza en .25.

La serpiente solitaria

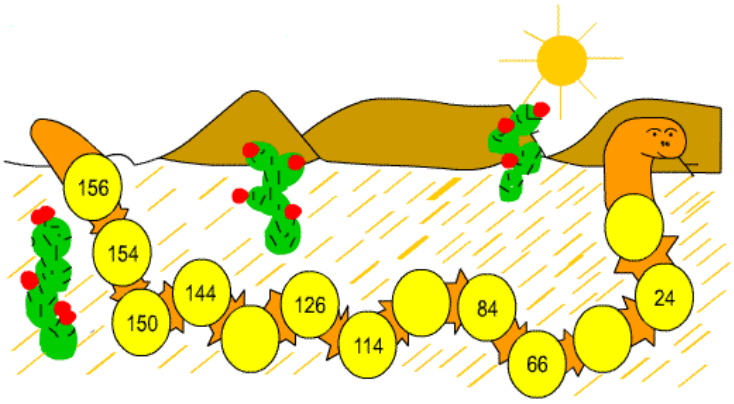

Completa la sucesión de números.

Víboras

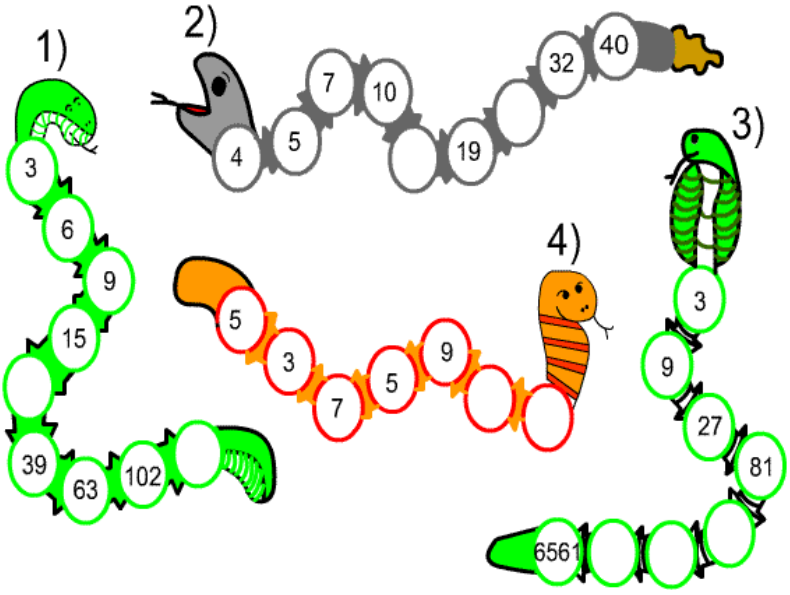

Completa las cuatro sucesiones.

Uniendo puntos

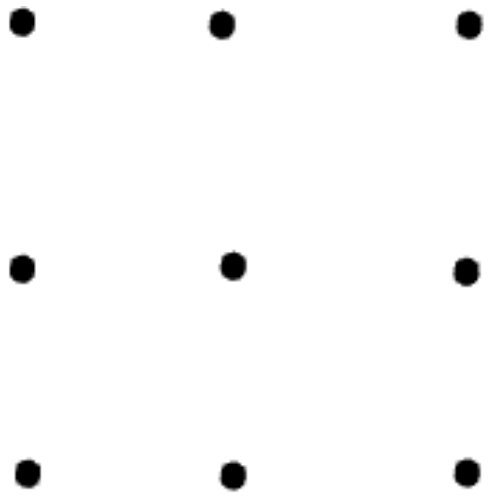

¿Puedes unir todos los puntos, trazando solamente cuatro líneas y sin levantar el lápiz de la hoja?

Enteros

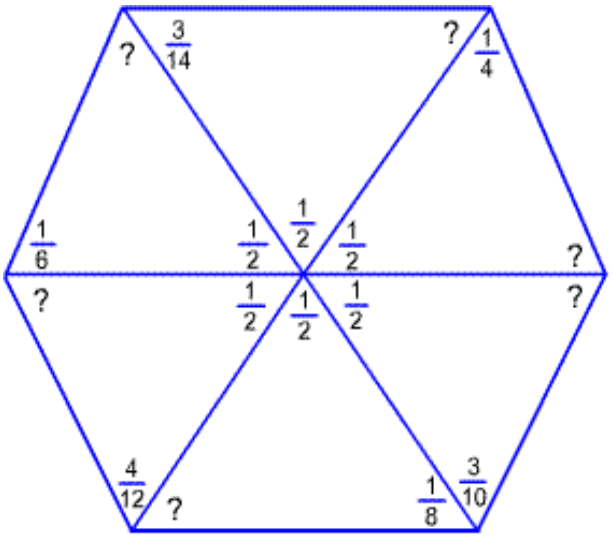

Los números dentro de cada triángulo deben sumar uno. Escribe la fracción que falta.

Fracciones

Observa cuidadosamente las figuras y colorea lo que se te indica.

1)

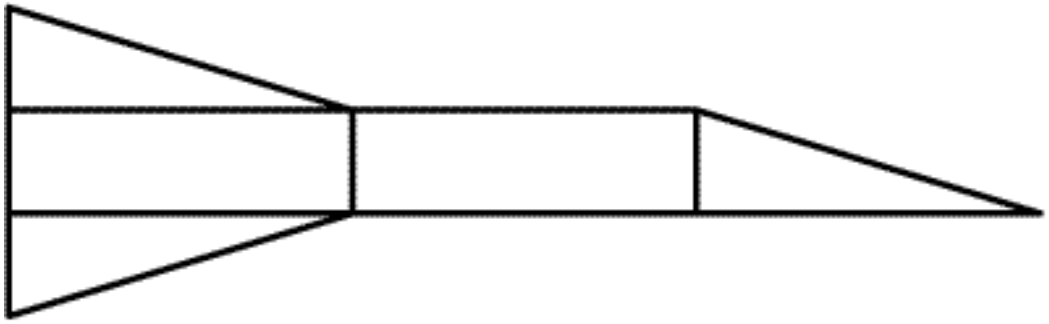

Cuatro séptimos de esta figura

2)

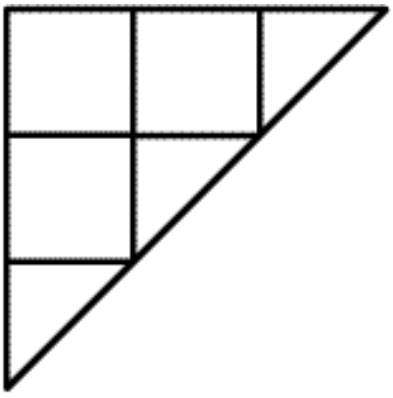

5 novenos de esta figura.

El reloj partido en seis

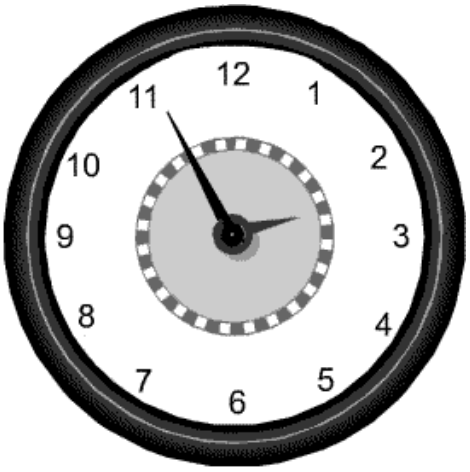

Figura invertida

Divide en 6 partes el reloj de modo que al sumar los números de cada parte, los resultados sean iguales.

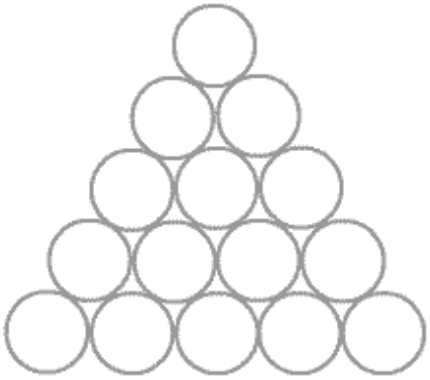

Forma una figura como la que se muestra en la ilustración con quince monedas del mismo tamaño ¿Cuál es el mínimo número de monedas que hay que cambiar de sitio para que la figura quede en posición invertida?

Triángulos equiláteros

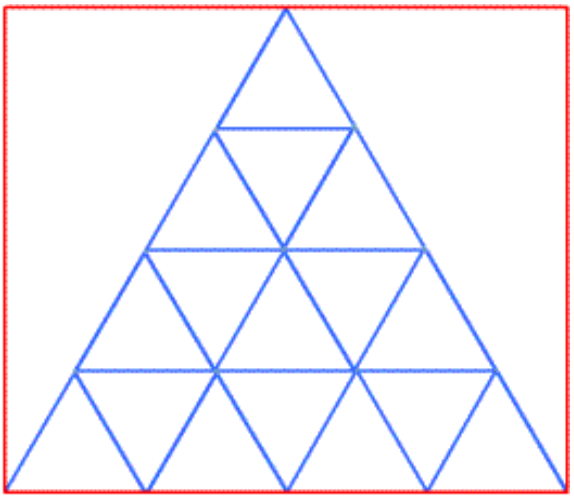

¿Cuántos triángulos equiláteros hay en la siguiente figura? ¡ojo! Hay triángulos equiláteros de distintos tamaños.

Paralelogramo

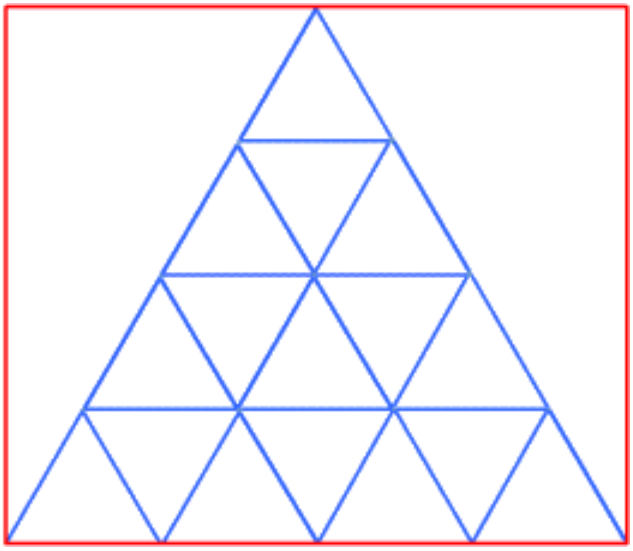

¿Cuántos paralelogramos formados por dos triángulos hay en la siguiente figura?